LORE LORENTZ SCHULE

Check Geradengleichung ablesen

Nr	Aufgabe	Lösung
1	Gib die Gleichung zur abgebildeten Geraden an: 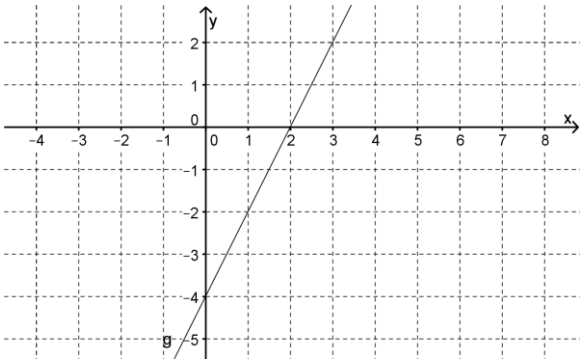	
2	Gib die Gleichung zur abgebildeten Geraden an: 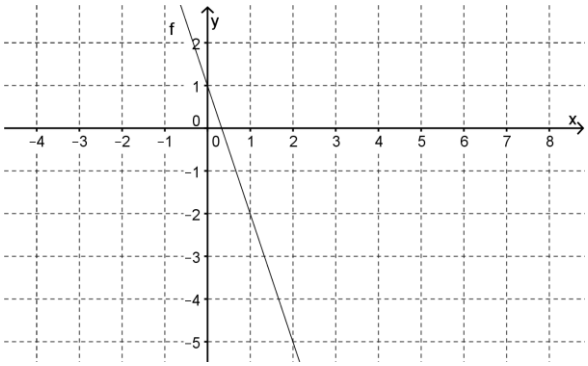	
3	Gib die Gleichung zur abgebildeten Geraden an: 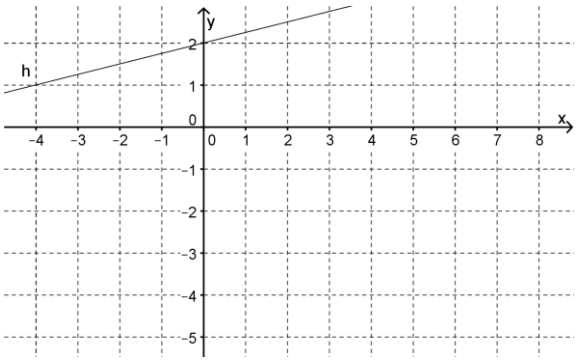	

4

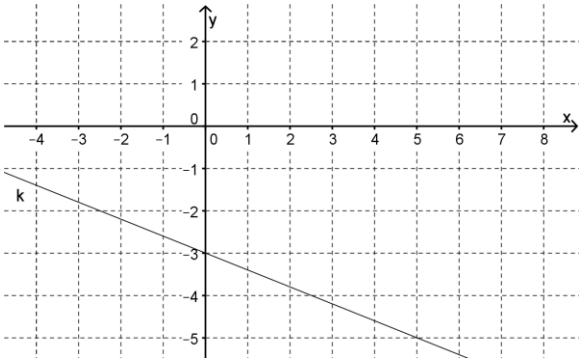

Gib die Gleichung zur abgebildeten Geraden an:

5

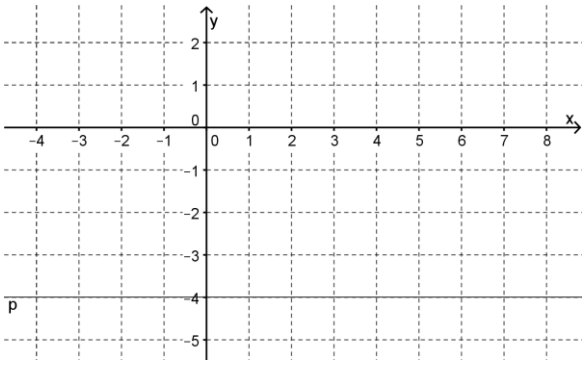

Gib die Gleichung zur abgebildeten Geraden an:

6

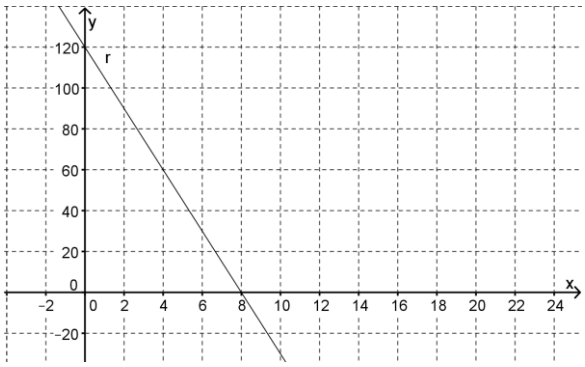

Gib die Gleichung zur abgebildeten Geraden an:

Links zu linearen Funktionen: hier